LIBRIS | We know books

gama®

Cât e ceasul?

DESCOPERĂ CUM SE MĂSOARĂ TRECEREA TIMPULUI

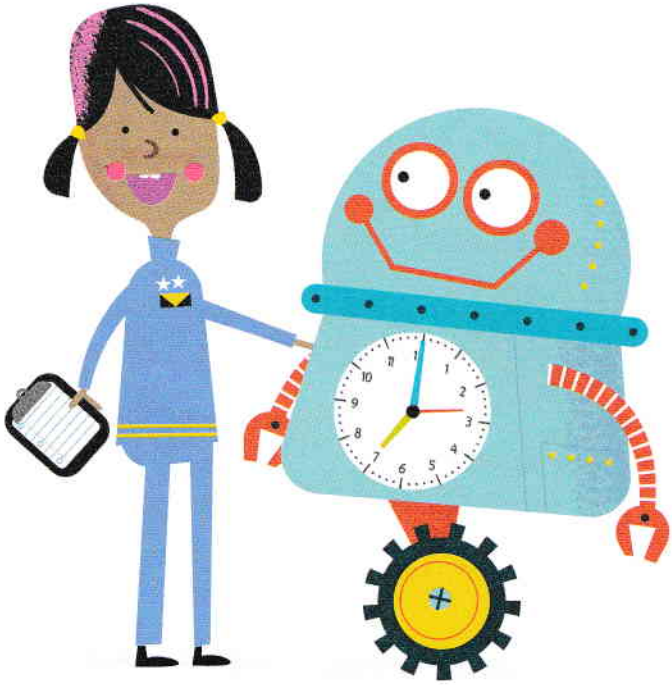

DE DAVID A. ADLER
ILUSTRAȚII DE EDWARD MILLER

LIBRIS | We know books

Cât e ceasul?

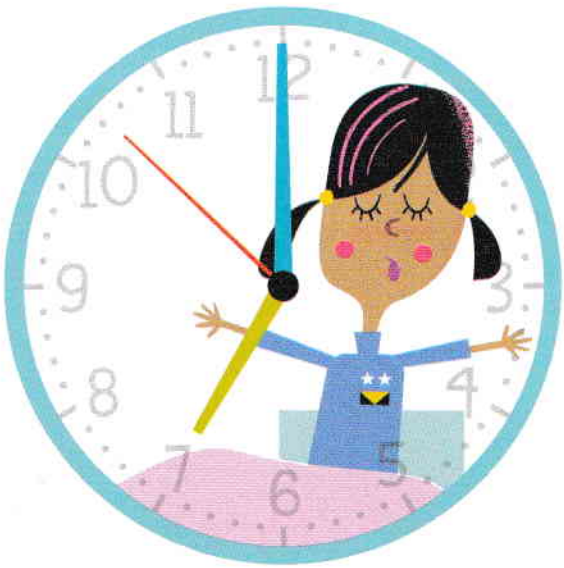

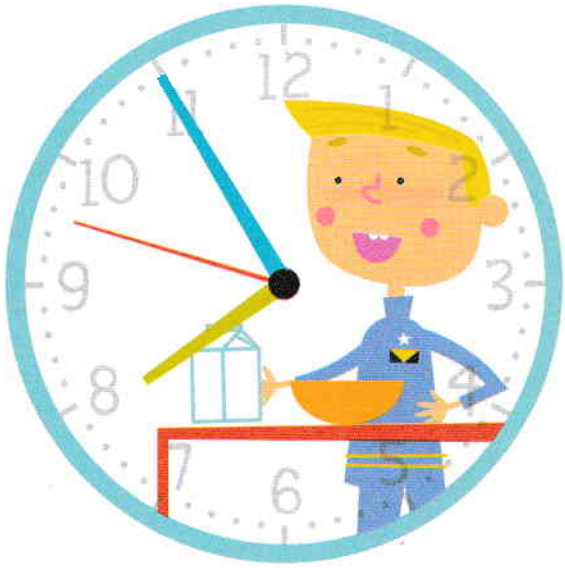

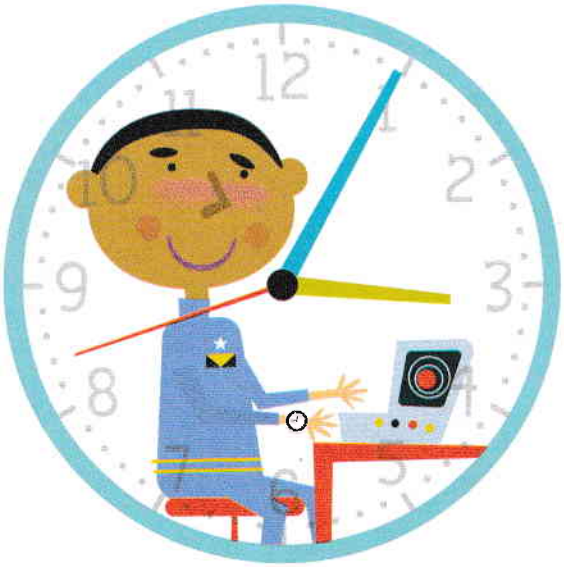

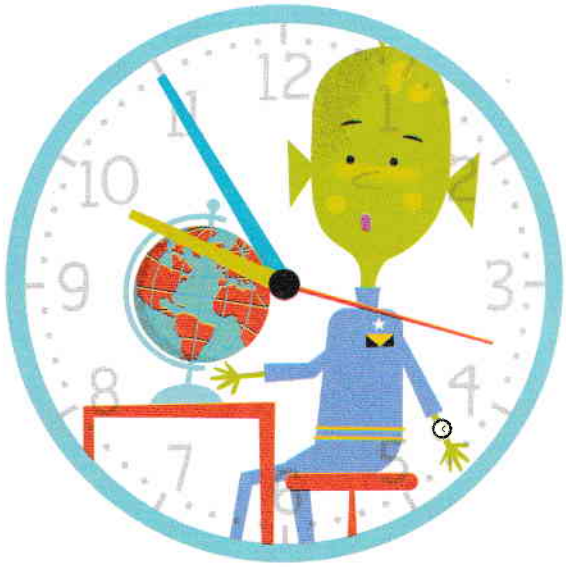

Oamenii pun întrebarea asta foarte des. Asta deoarece ziua noastră decurge conform unui plan. Avem o oră de trezire și o oră de mers la școală. Există o oră pentru micul dejun și o oră pentru prânz.

Ca să te poți orienta în timp, trebuie să știi să citești ceasul. Trebuie să știi „cât e ceasul”.

LIBRIS We know books

De asemenea, trebuie să știi cum se împarte fiecare **zi** în **ore**, **minute** și **secunde**.

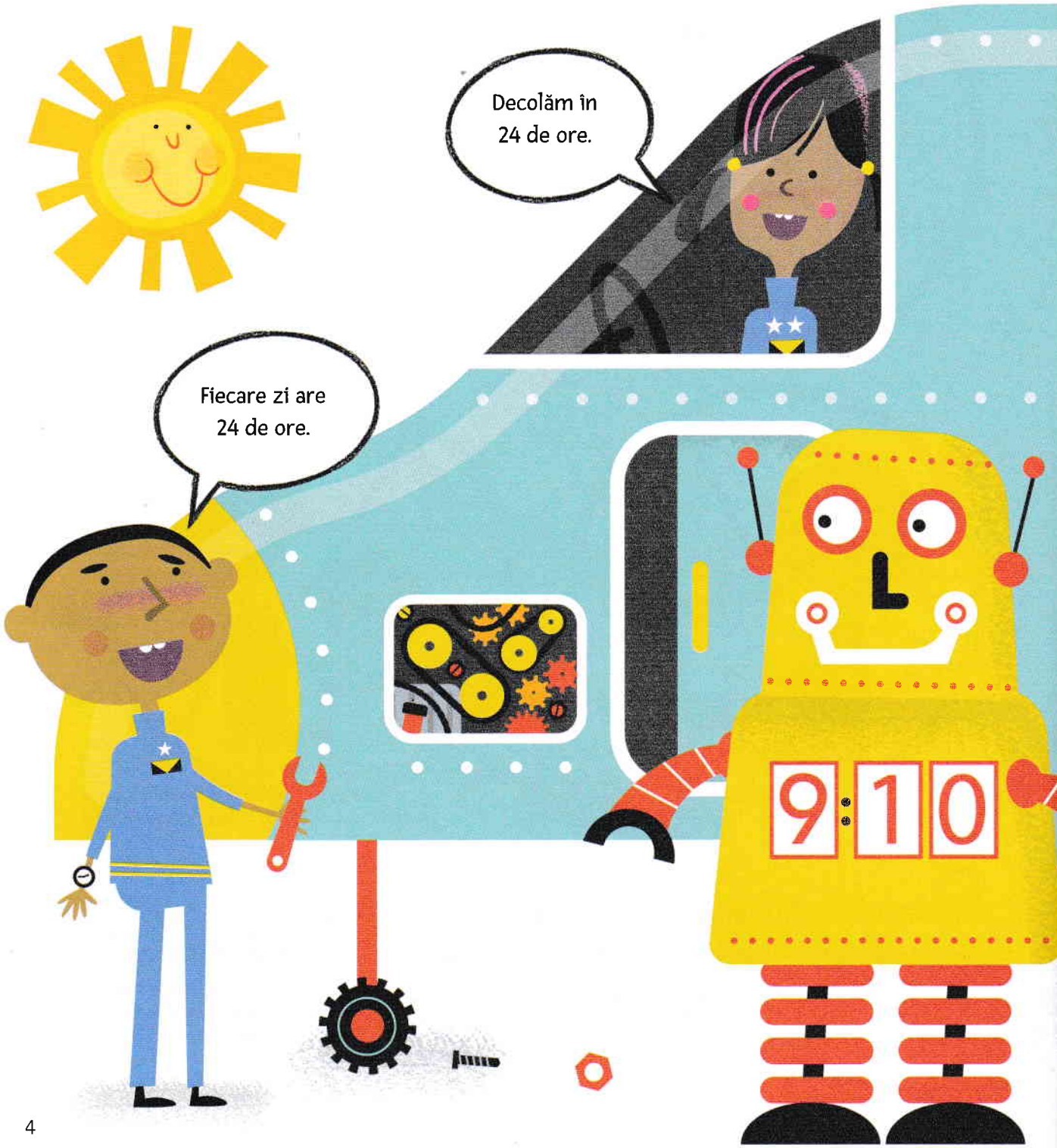

LIBRIS | We know books

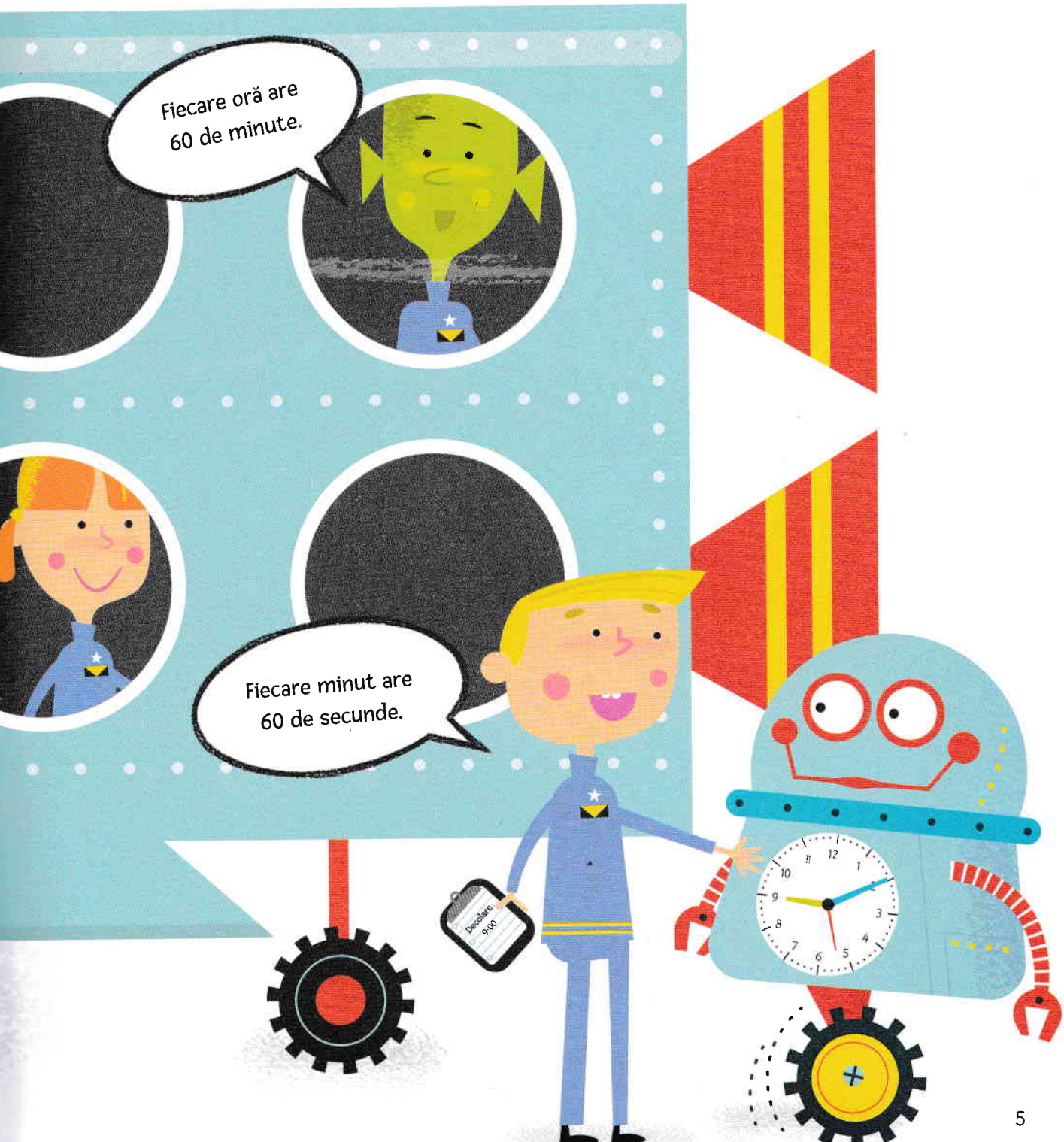